うみのなかへ
てんつなぎ

できたら
シールを
はろう

がつ　　にち

1〜１０までのすうじを　つなげよう

うみのなかを　ぼうけんだ！

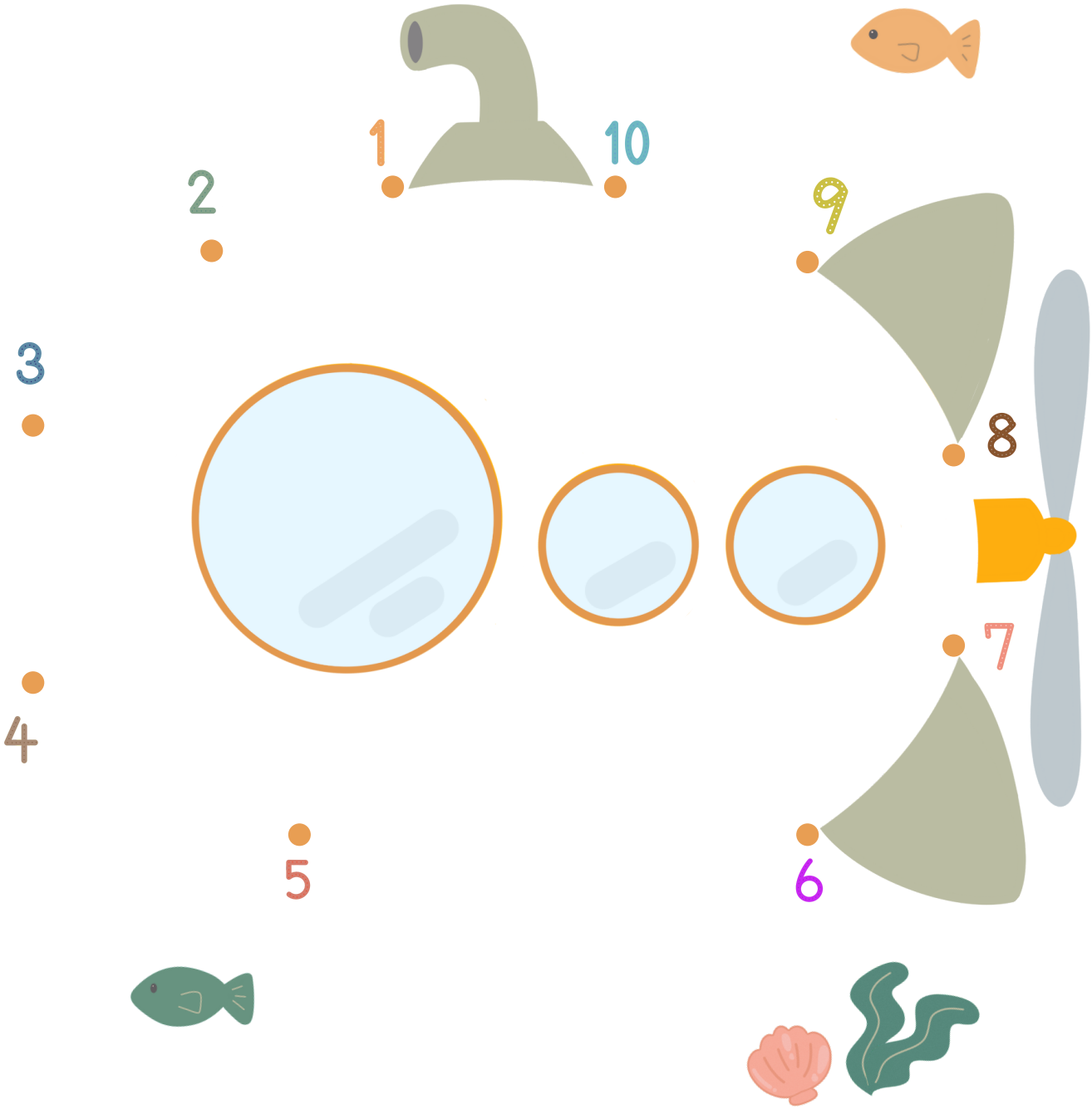

mirumaru

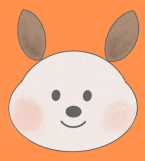

うみのなかへ
てんつなぎ

できたら
シールを
はろう

がつ　　にち

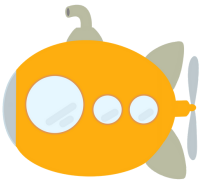

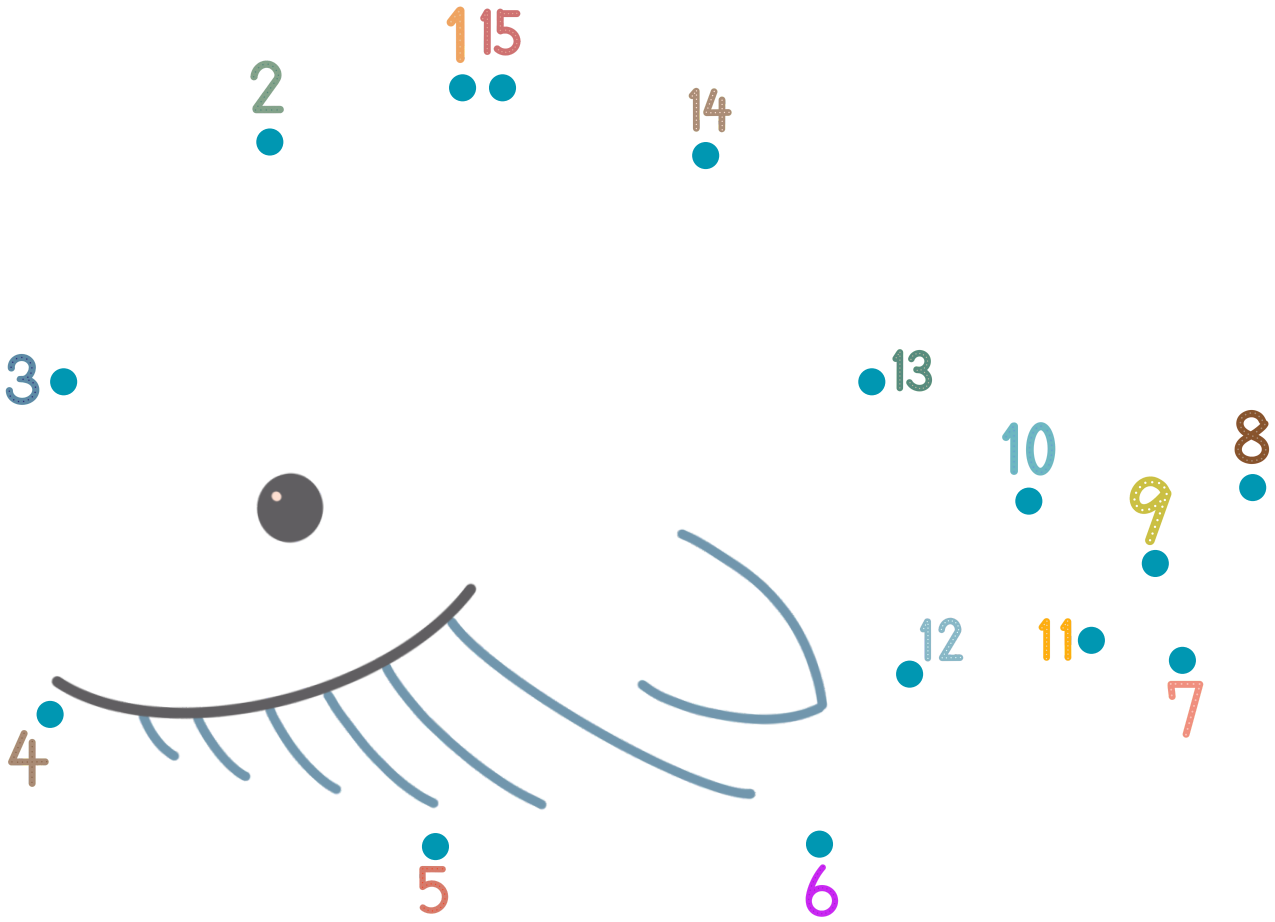

おおきな　うみのいきものが　みえてきたぞ
1〜１５までのすうじをつないで　うみのいきものを
かんせい　させよう！

mirumaru

うみのなかへ
てんつなぎ

できたら
シールを
はろう

がつ　　にち

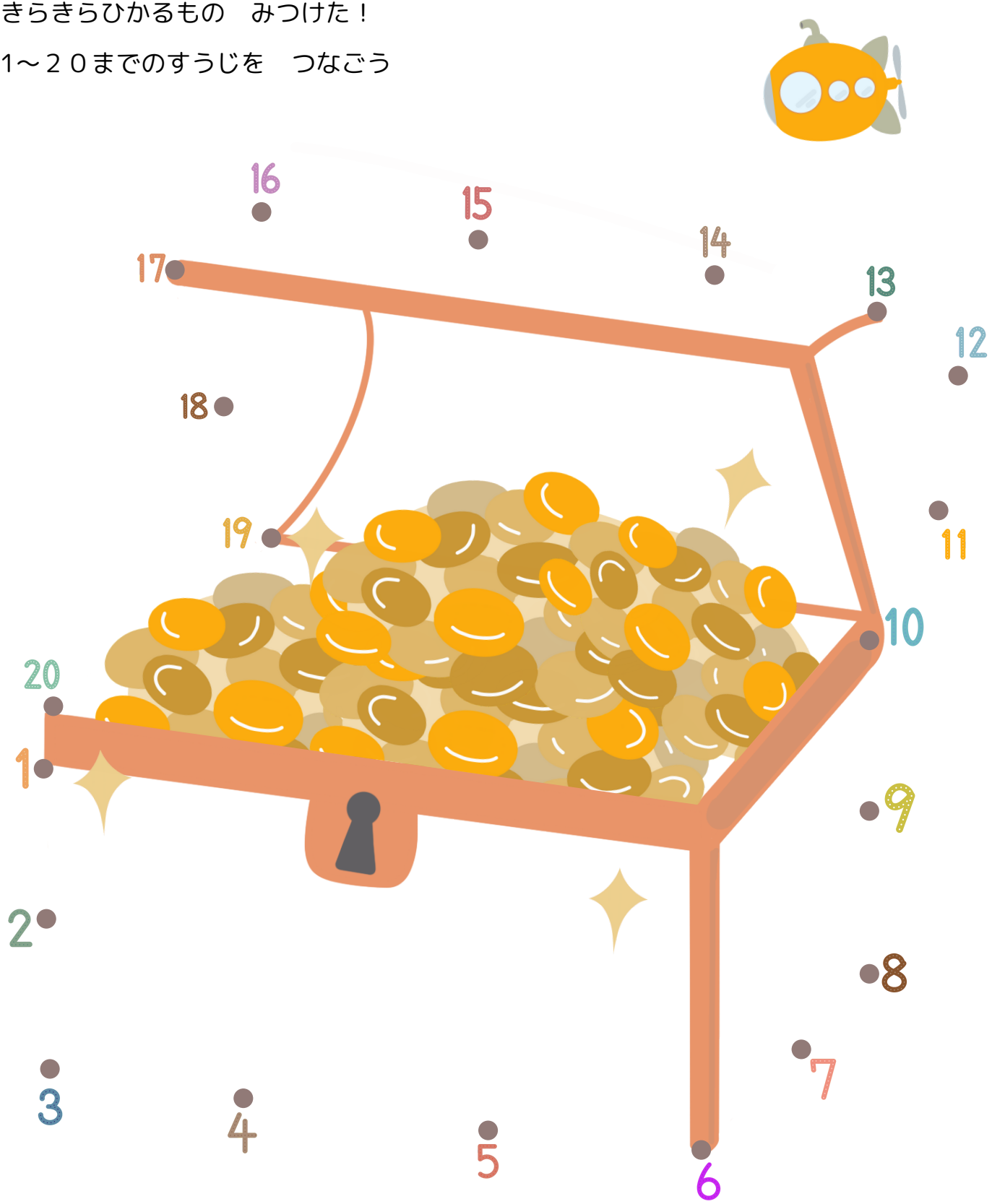

きらきらひかるもの　みつけた！

1～２０までのすうじを　つなごう

mirumaru

うみのなかへ
かずをかぞえよう

できたら
シールを
はろう

がつ　　にち

うみのなかを　のぞいてみよう

うみのいきもの　なんびきいるかな？

かずをかぞえて　にすうじをかこう

いるかさん　は　　ぴき　いるよ

かにさん　は　2　ひき　いるよ

いかさん　は　3　びき　いるよ

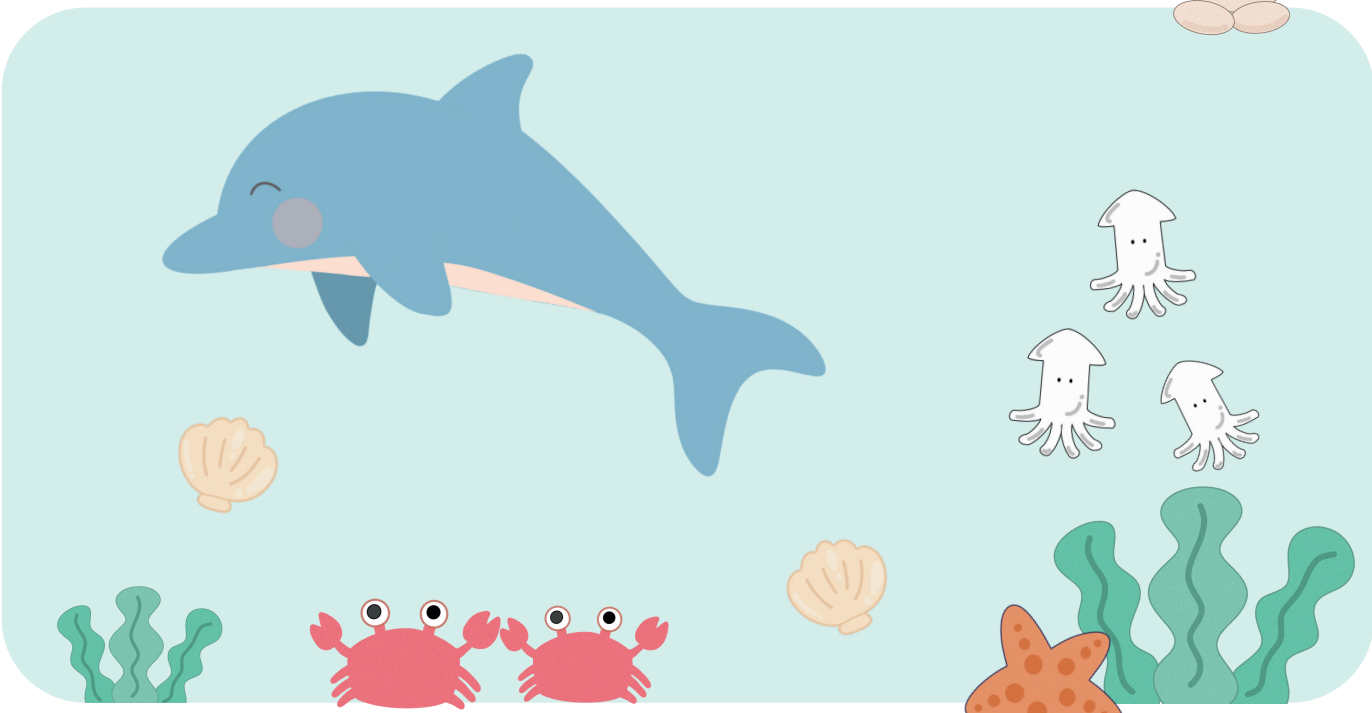

mirumaru

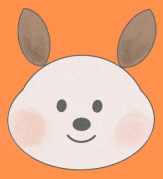

うみのなかへ
かずをかぞえよう

できたら
シールを
はろう

がつ　　にち

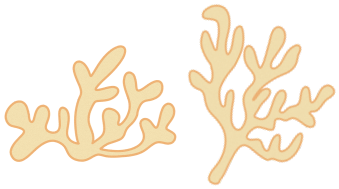

かずをかぞえて　おおいほうをまる〇でかこもう

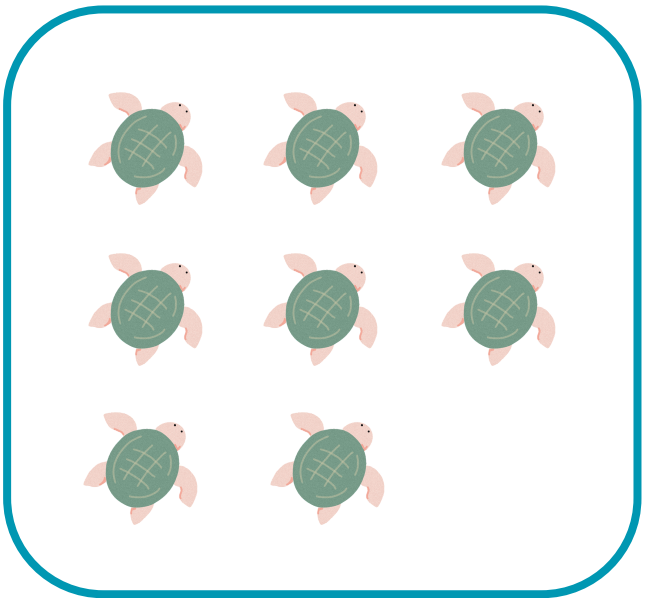

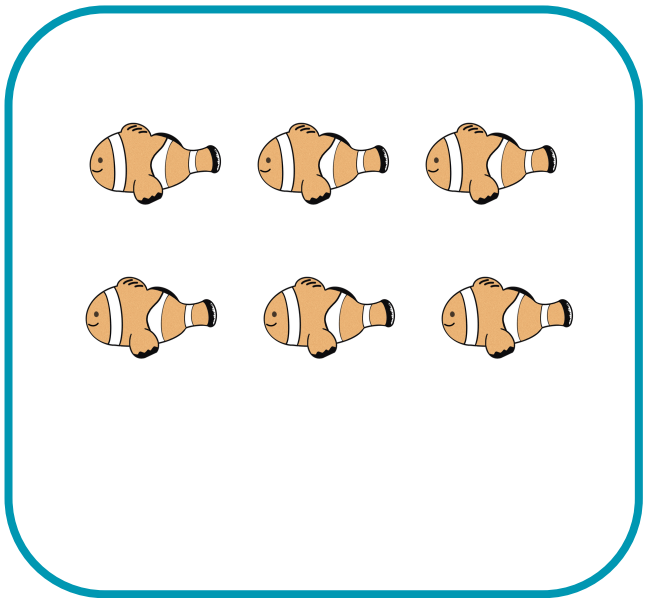

かめさんと、かくれくまのみさん　どちらがたくさんいるかな？

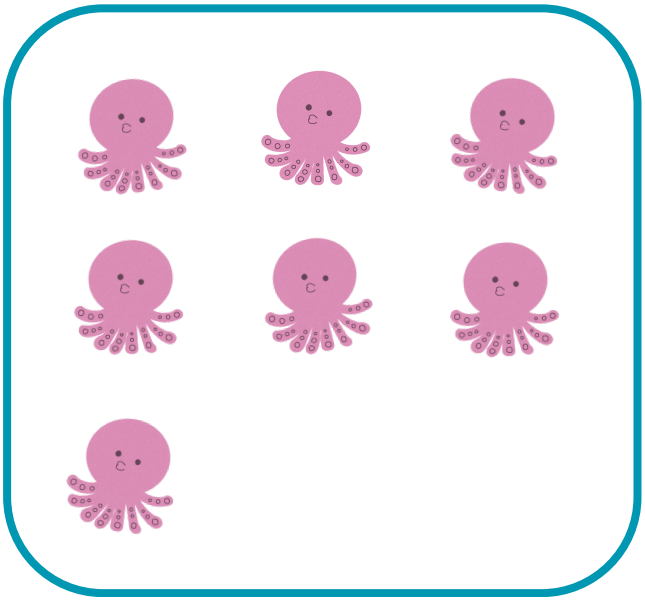

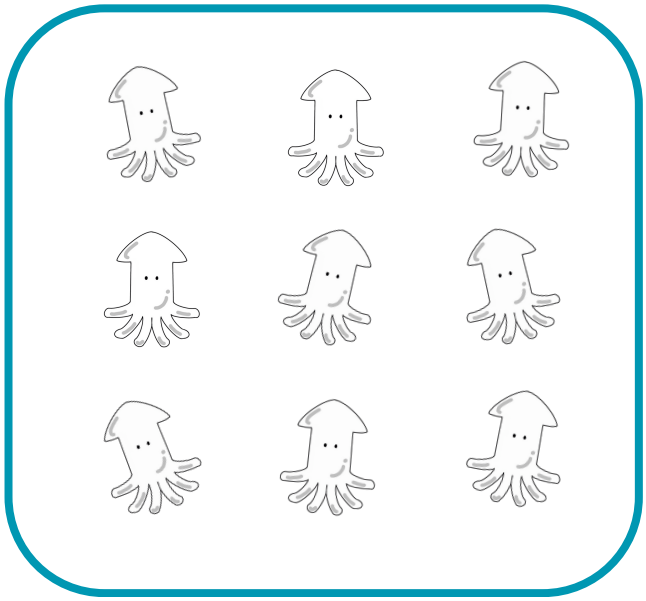

たこさんと、いかさん　どちらがたくさんいるかな？

はってん！　いちばんおおいのは　どのいきものかな？

mirumaru