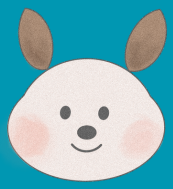

そらのたび
てんつなぎ

できたら
シールを
はろう

がつ　　にち

1〜１０までの　くもをせんでつないで

ききゅうを　つくろう

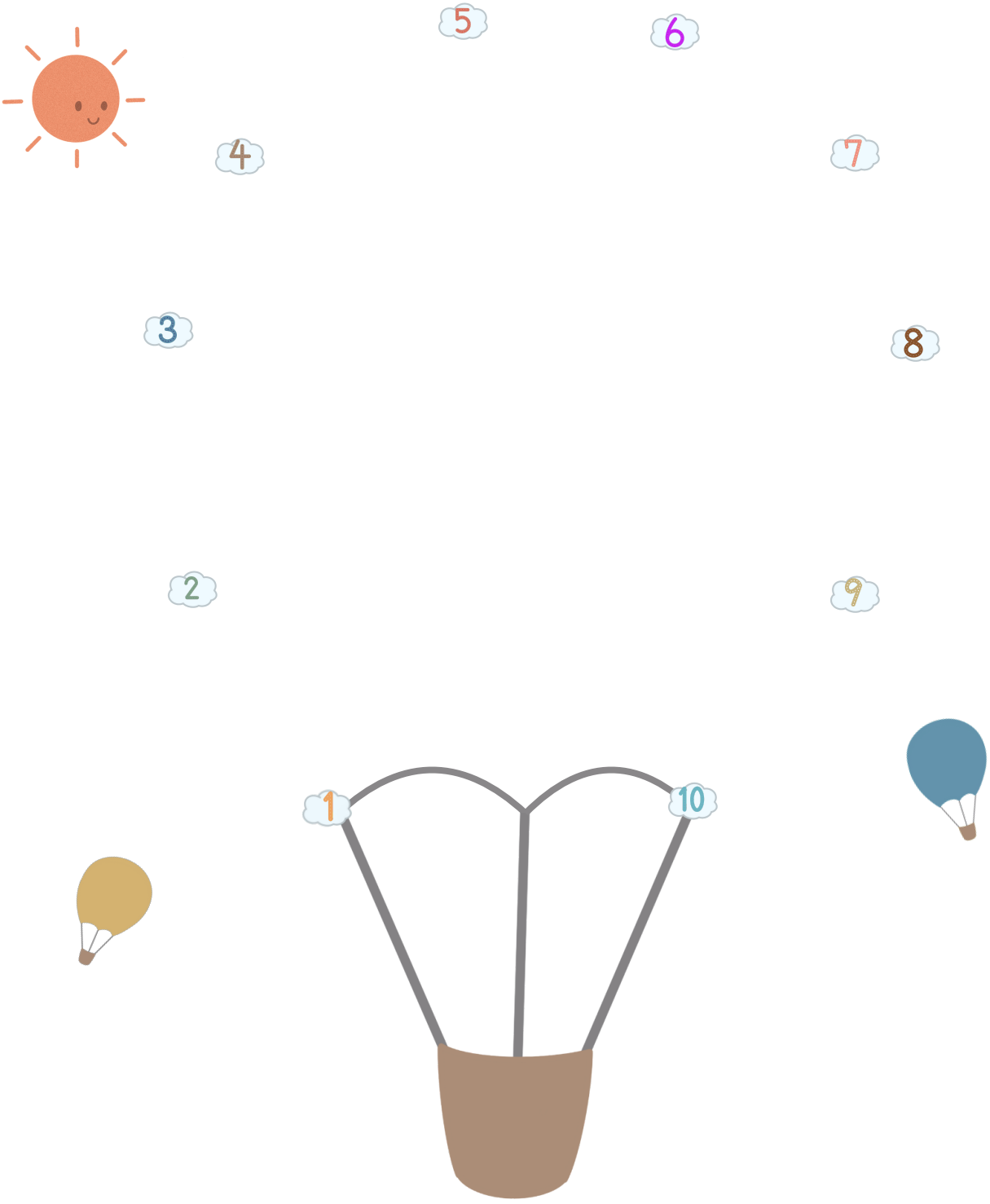

mirumaru

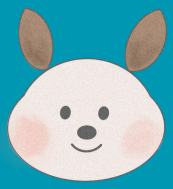

そらのたび
てんつなぎ

できたら
シールを
はろう

がつ　　にち

1～１５までのすうじを　せんでつないで

ひこうきを　かんせいさせよう

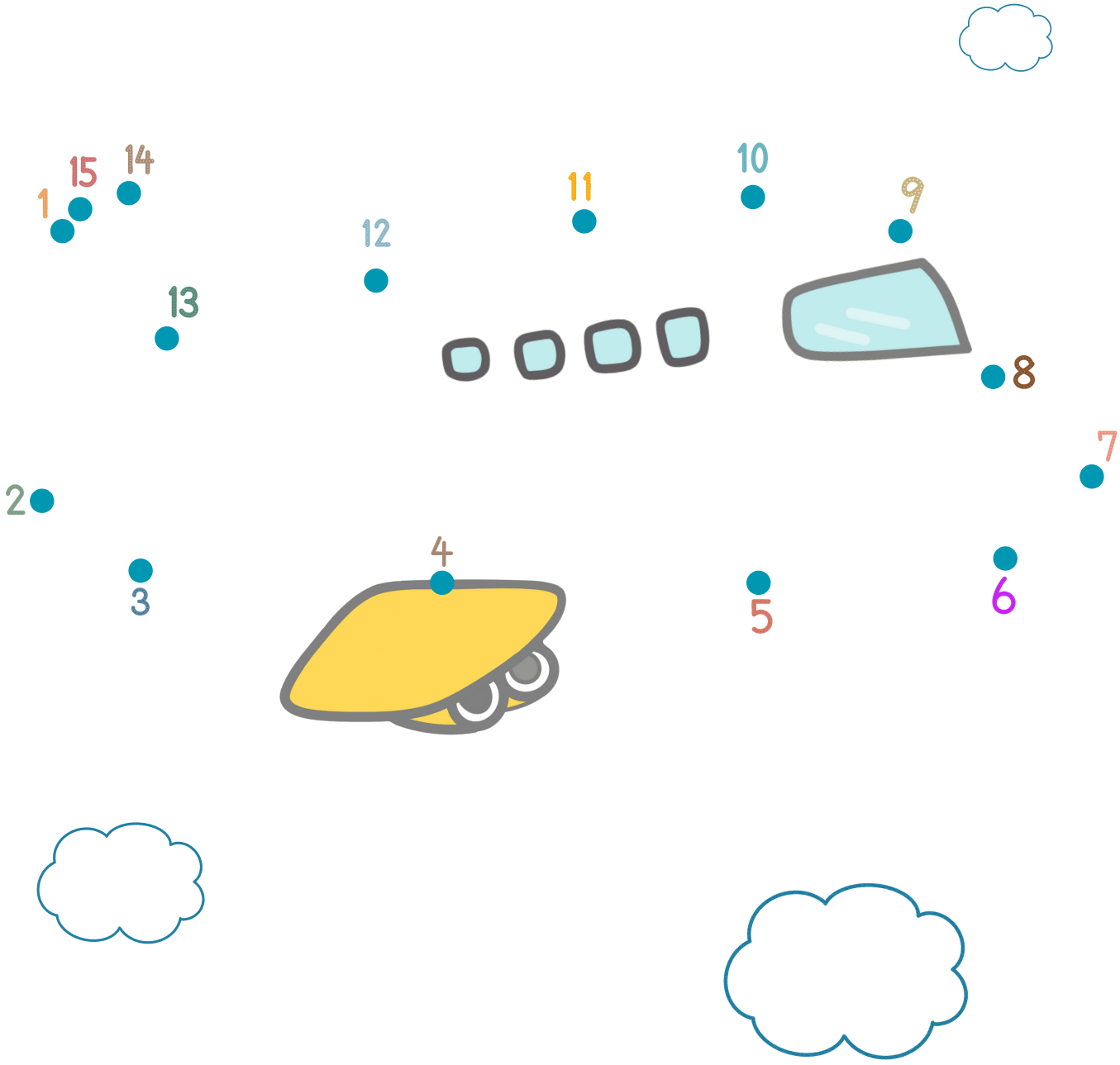

mirumaru

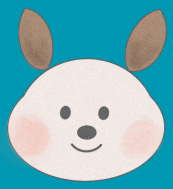

そらのたび
てんつなぎ

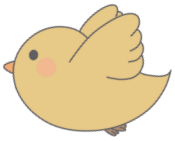

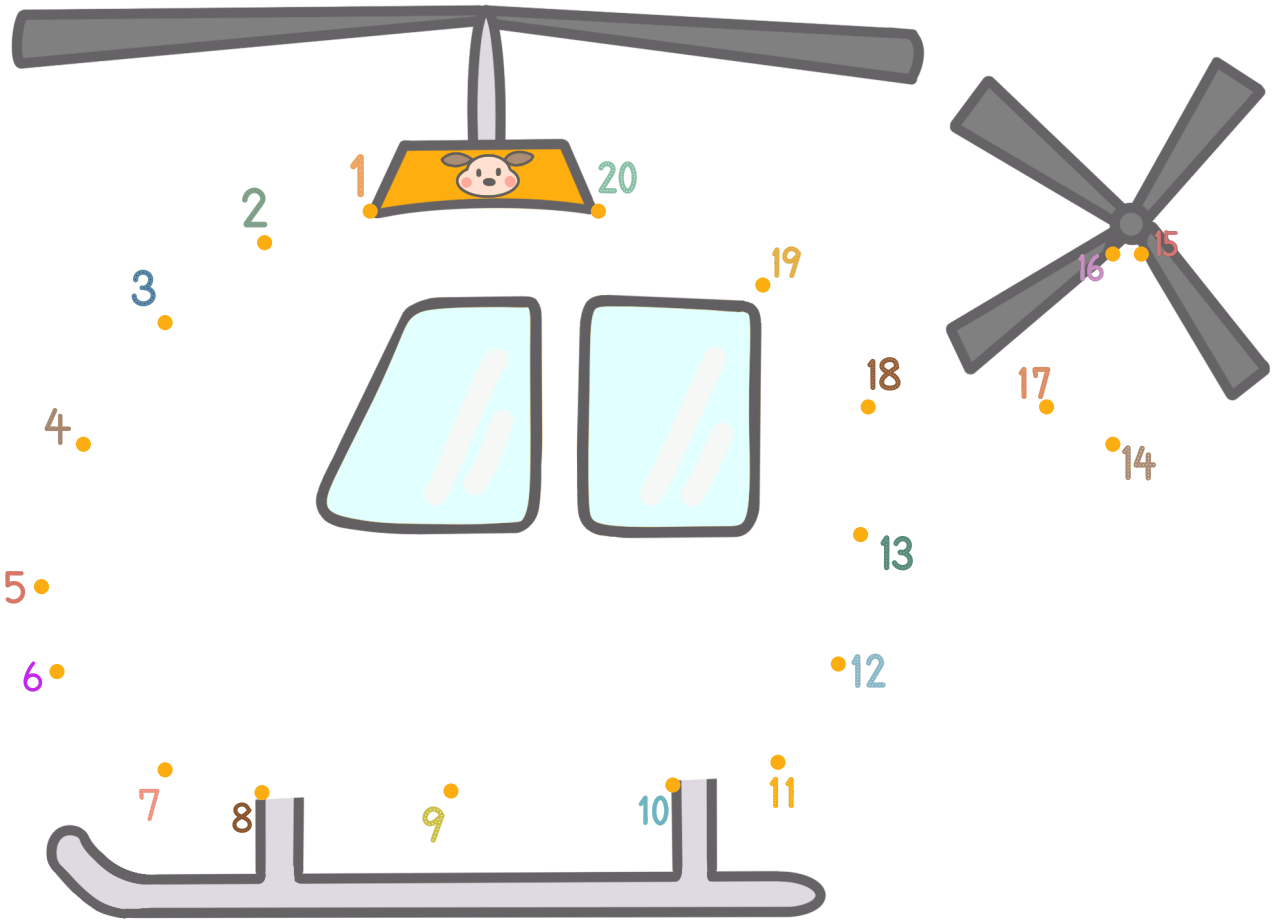

できたら
シールを
はろう

がつ　　にち

1～２０までのすうじを　せんでつないで
へりこぷたーを　かんせいさせよう

mirumaru

そらのたび
かずをかぞえよう

できたらシールをはろう

がつ　　にち

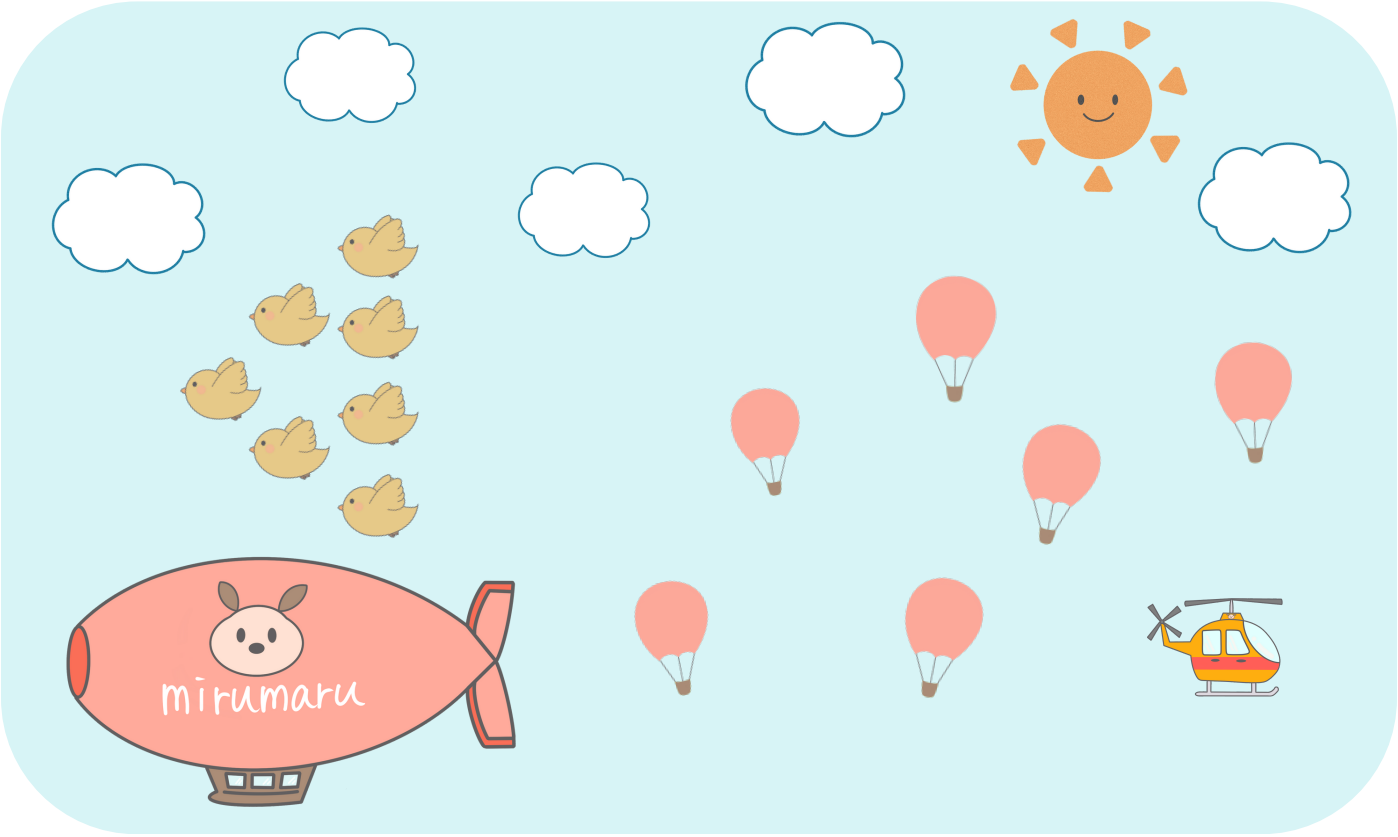

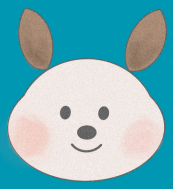

おそらには　たくさんのものがとんでいるね

かずをかぞえて　　にかずをかこう

くも　　は　　5　　こ　あるよ

ききゅう　　は　　6　　こ　あるよ

とりさん　　は　　7　　ひき　いるよ

そらのたび
かずをかぞえよう

できたら
シールを
はろう

がつ　　にち

どちらののりものが　おおいかな？

かずをかぞえて　おおいほうののりものに　まる〇をつけよう

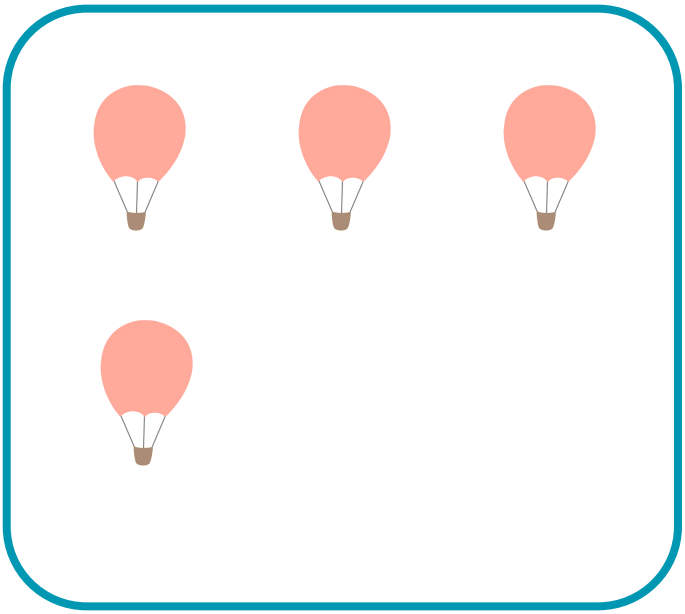

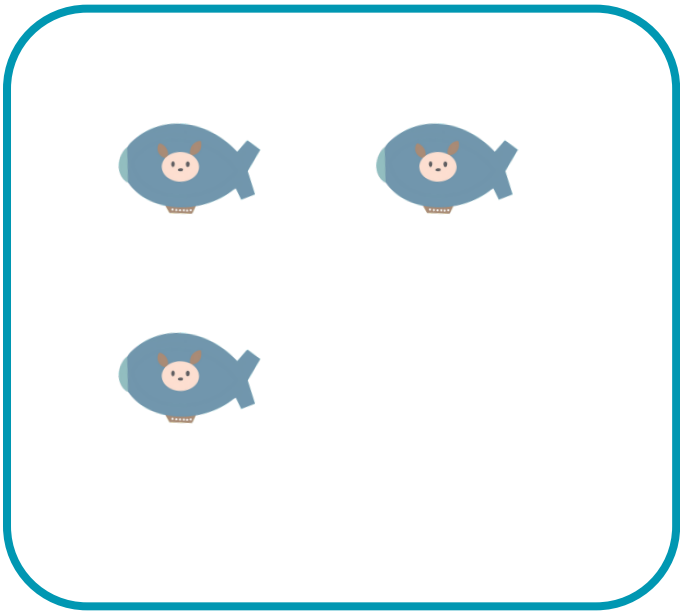

ききゅうと、ひこうせん　どちらがおおいかな？

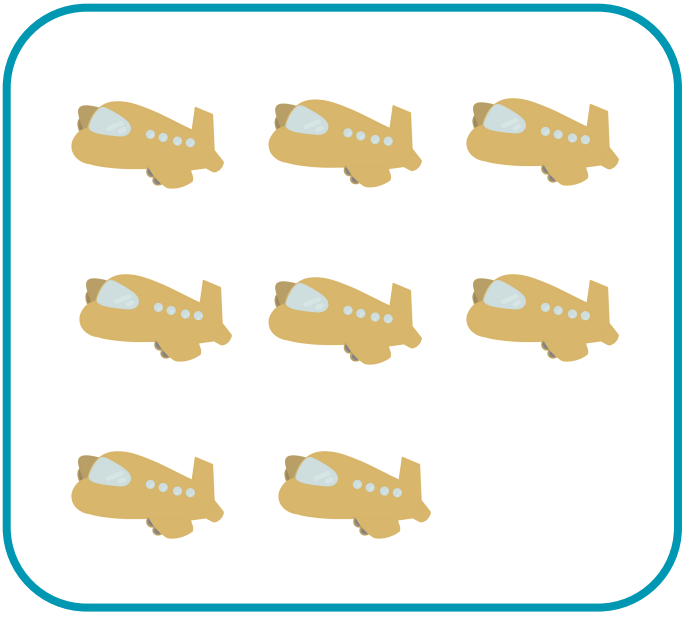

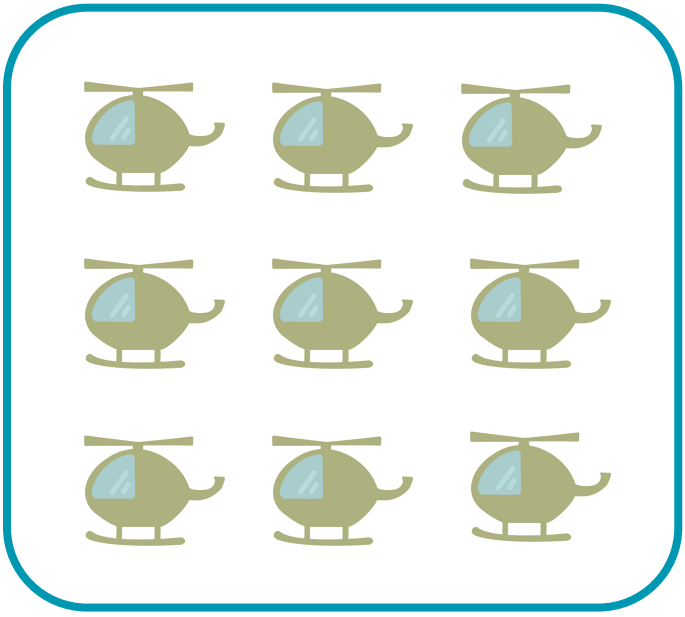

ひこうきと、へりこぷたー　どちらがおおいかな？

いちばんおおいのりものは　どれかな？

mirumaru